Nombre_____ Fecha _____

Completa las oraciones y los enlaces numéricos.

Resta 3 sombreros.

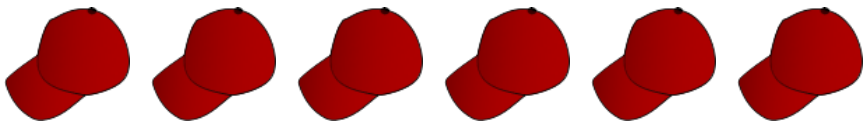

☐ - ☐ = ☐

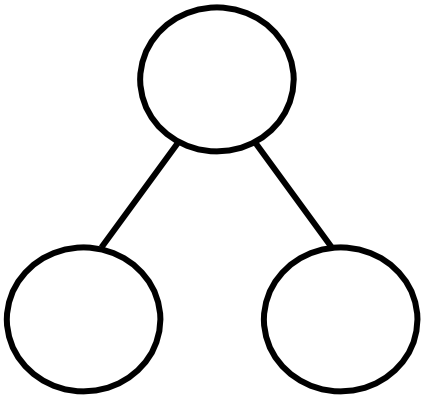

Resta 4 cubos.

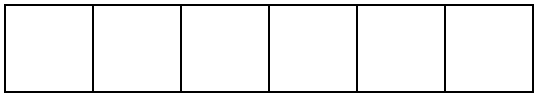

☐ - ☐ = ☐

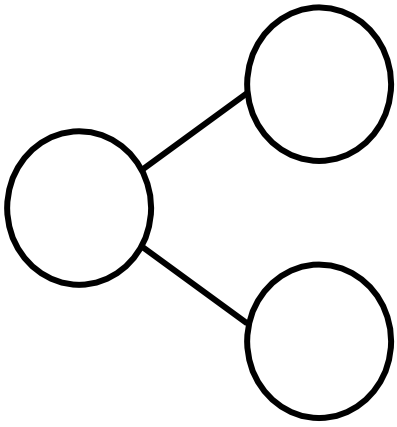

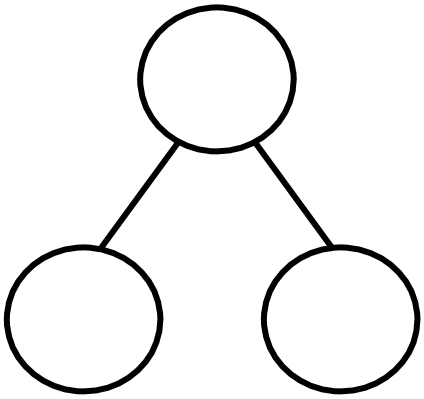

Dibuja 6 círculos en grupo de 5. Resta 2 círculos.

☐ - ☐ = ☐

© 2013 Common Core, Inc. Some rights reserved. commoncore.org
This work is licensed under a Creative Commons Attribution-NonCommercial-ShareAlike 3.0 Unported License.

Completa el enlace numérico.

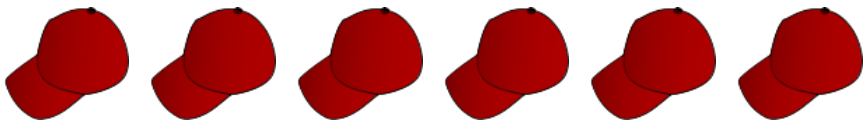

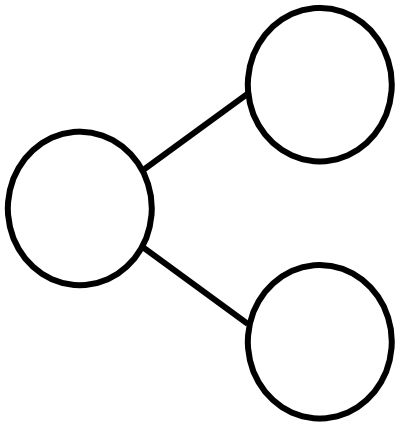

Tacha 1 sombrero.

6 - 1 = 5

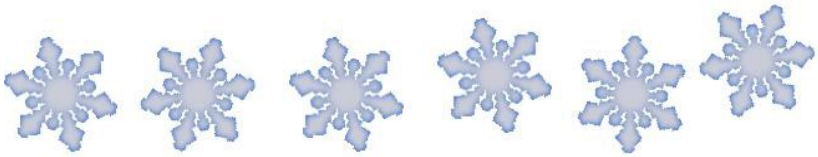

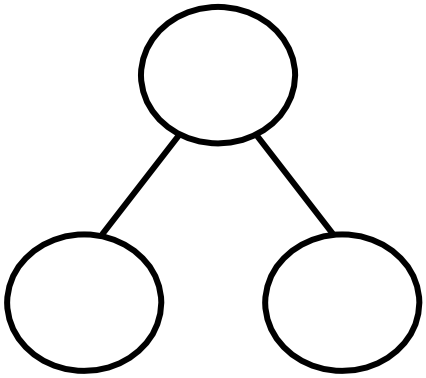

Tacha 5 copos de nieve.

6 - 5 = 1

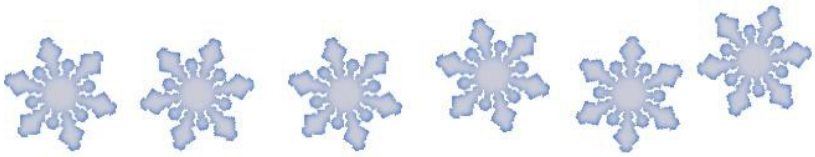

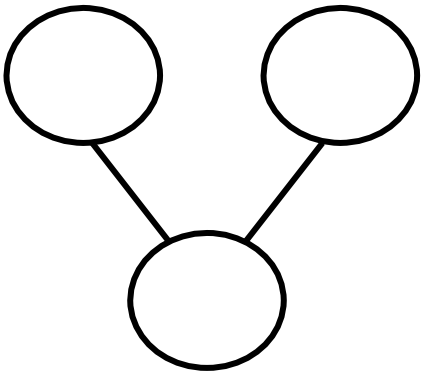

Tacha 2 copos de nieve.

6 - 2 = 4

© 2013 Common Core, Inc. Some rights reserved. commoncore.org
This work is licensed under a Creative Commons Attribution-NonCommercial-ShareAlike 3.0 Unported License.

Nombre_____ Fecha _____

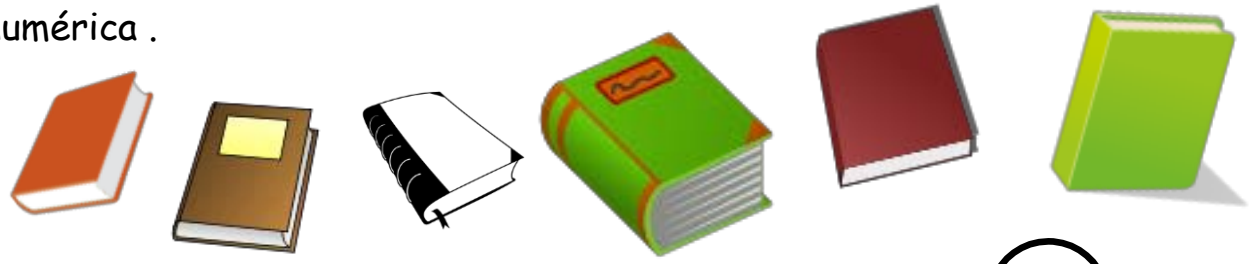

Hay 6 libros. Tacha 2. ¿Cuántos quedan? Completa el enlace y la oración numérica .

6 - ☐ = ☐

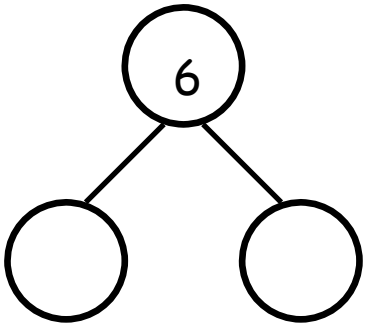

Dibuja 6 estrellas. Tacha 4. Completa la oración y el enlace numérico.

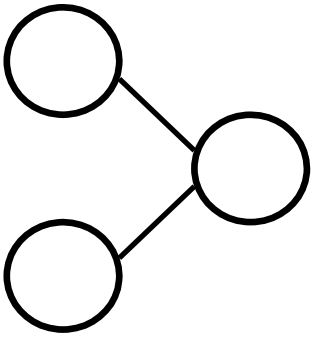

☐ - ☐ = ☐

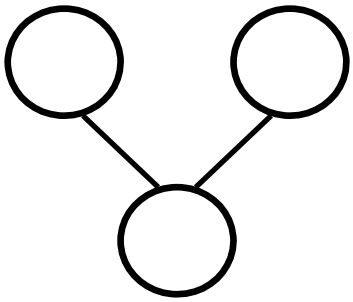

Dibuja 6 objetos. Tacha 5. Completa la oración y el enlace numérico.

☐ - ☐ = ☐

Detrás de tu hoja dibuja 6 triángulos. Tacha 1. Escribe una oración y el enlace numérico.

© 2013 Common Core, Inc. Some rights reserved. commoncore.org
This work is licensed under a Creative Commons Attribution-NonCommercial-ShareAlike 3.0 Unported License.